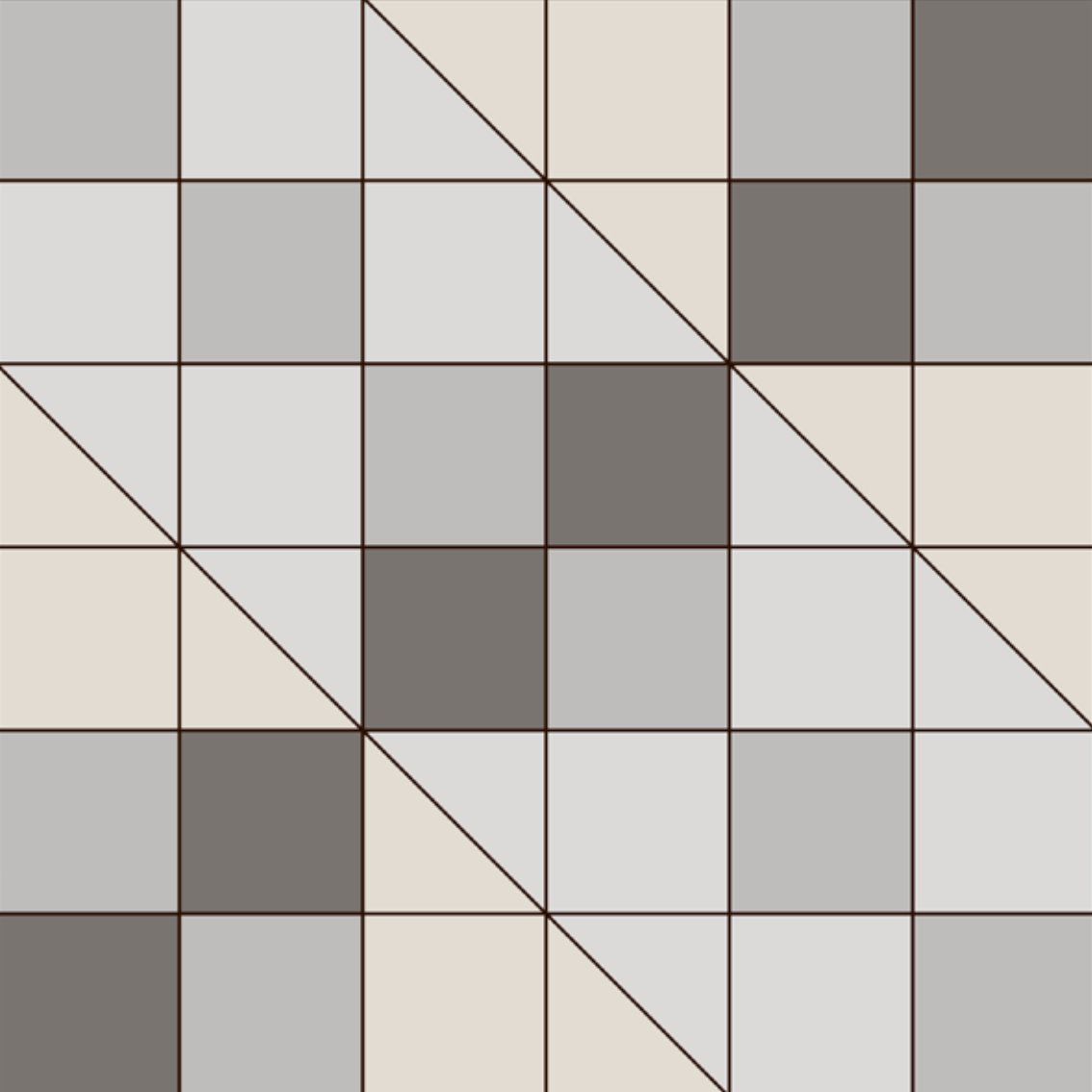

Jacobs Ladder / Jakobstigen

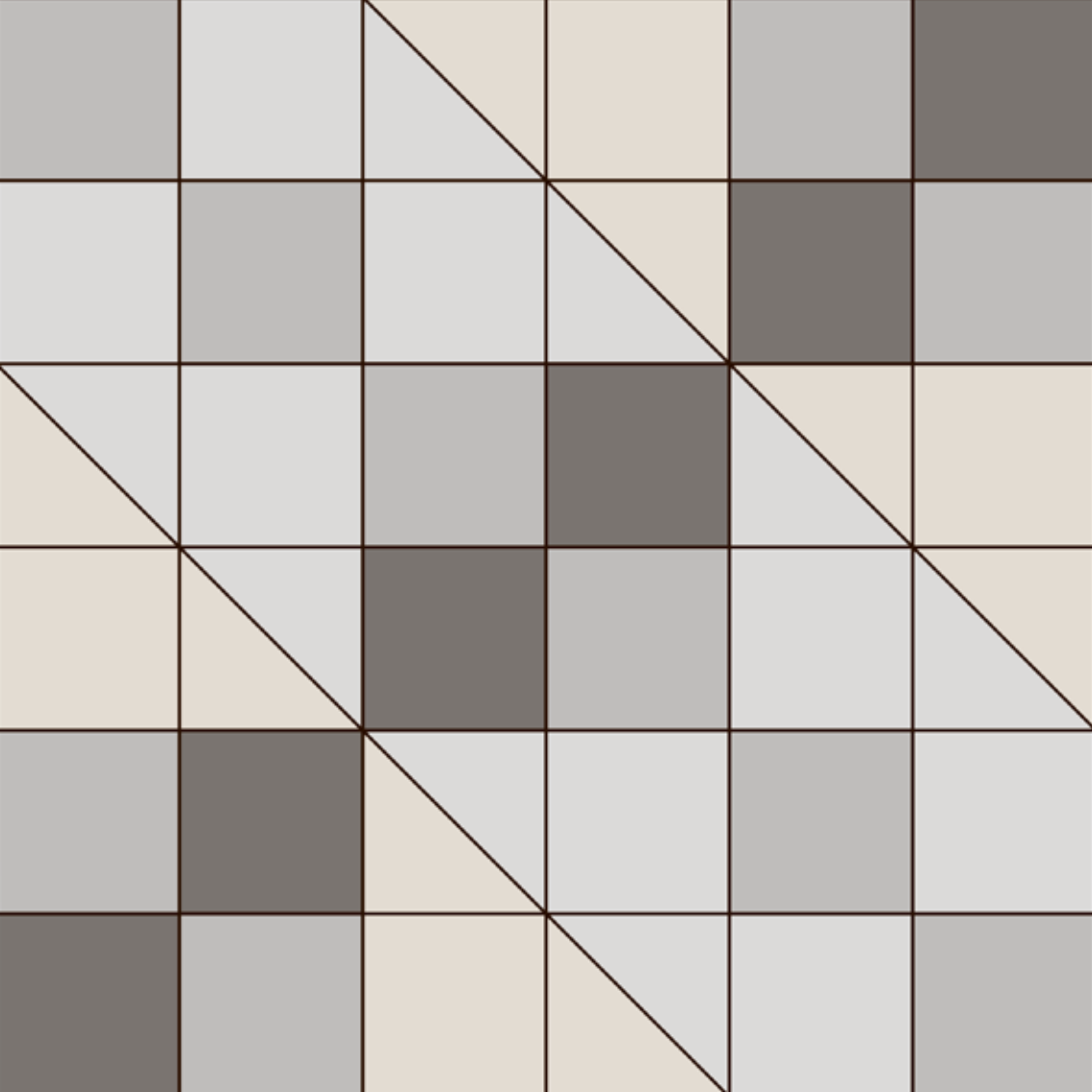

· Find mønstret på muren.

· Hvad består mønstret af:

- Hvor mange hele fliser er der i mønstret
(husk at to halve fliser giver en hel flise):

_____

- Hvor mange hele/halve fliser:

_____halve og _____hele

- Hvor mange forskellige farver fliser:

_____

Beskriv mønstret for hinanden. I kan f.eks. komme ind på:

1. forskydninger
2. symmetri
3. spejlinger
4. drejninger

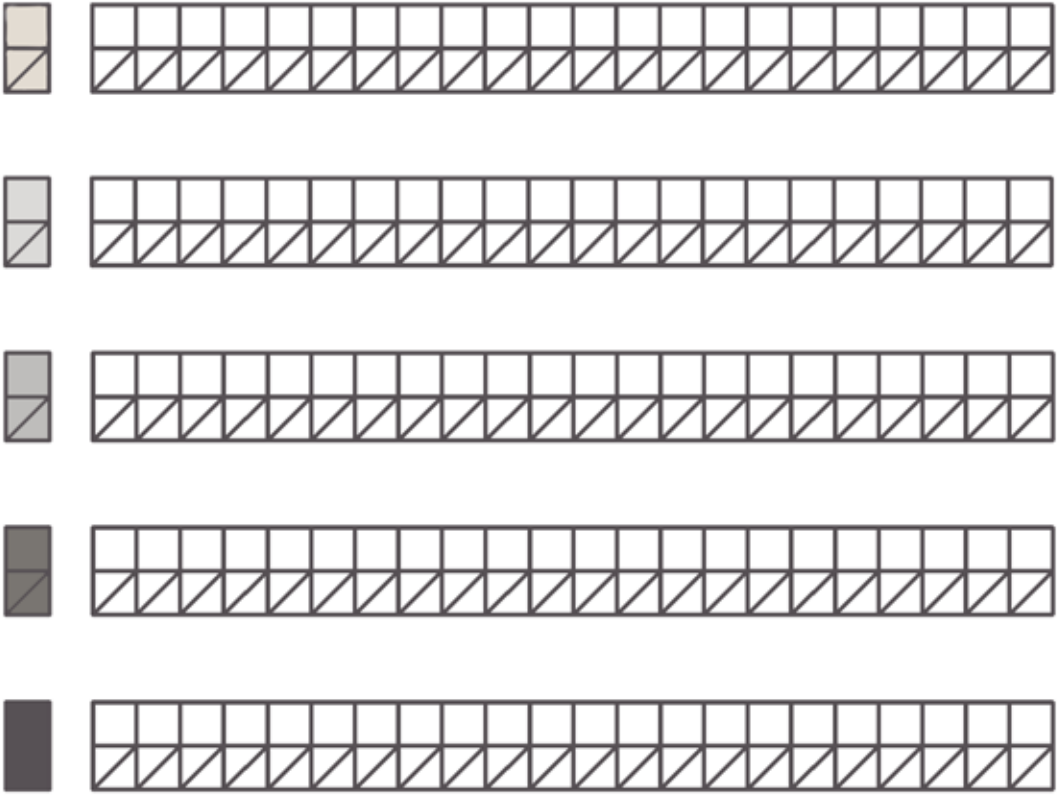

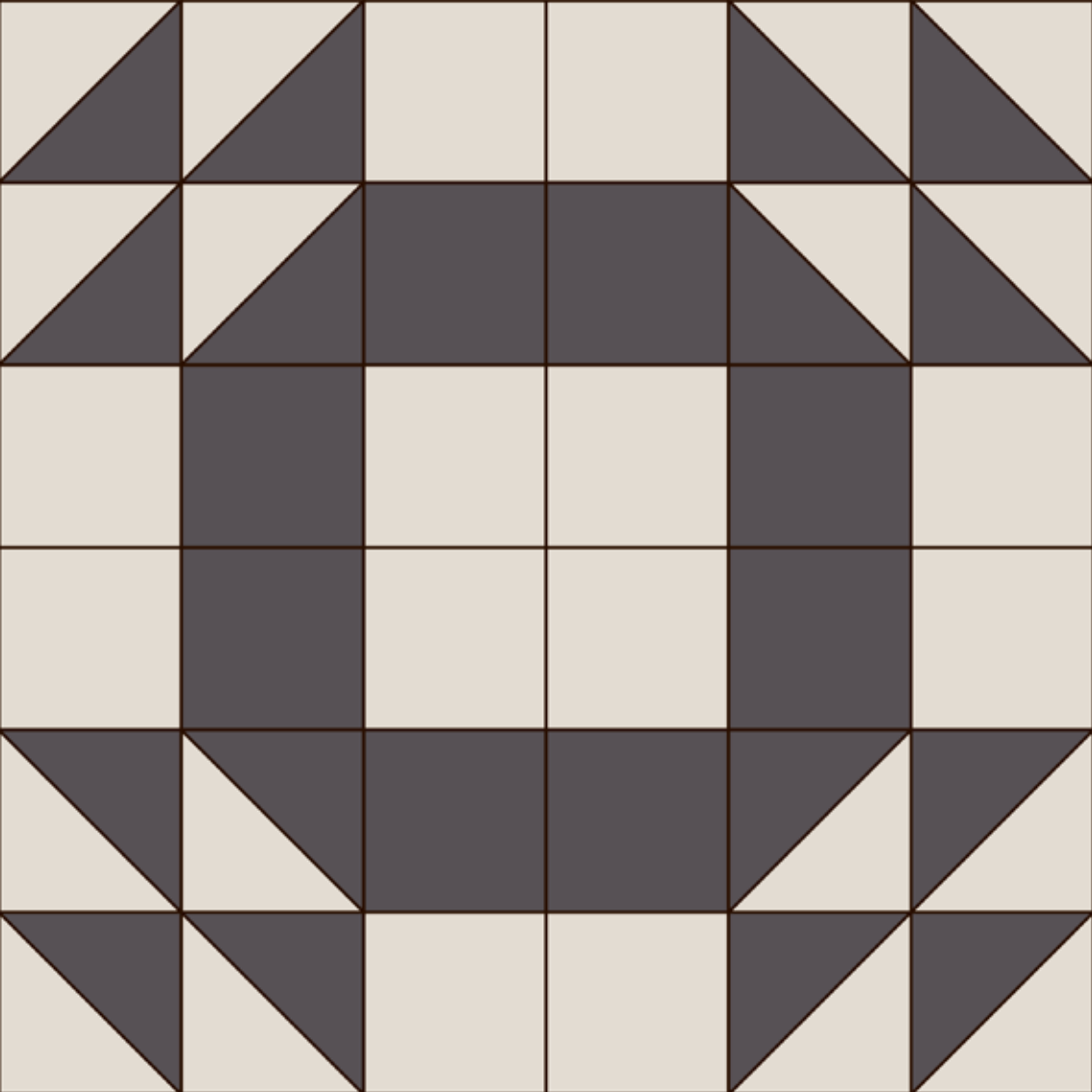

Jacobs Ladder / Jakobstigen

Udfyld skemaet herunder med antallet af fliser i de forskellige farver og størrelser - tæl til sidst sammen, hvor mange fliser I har markeret. Hvor mange hele fliser består mønstret af? (2 halve giver en hel flise)

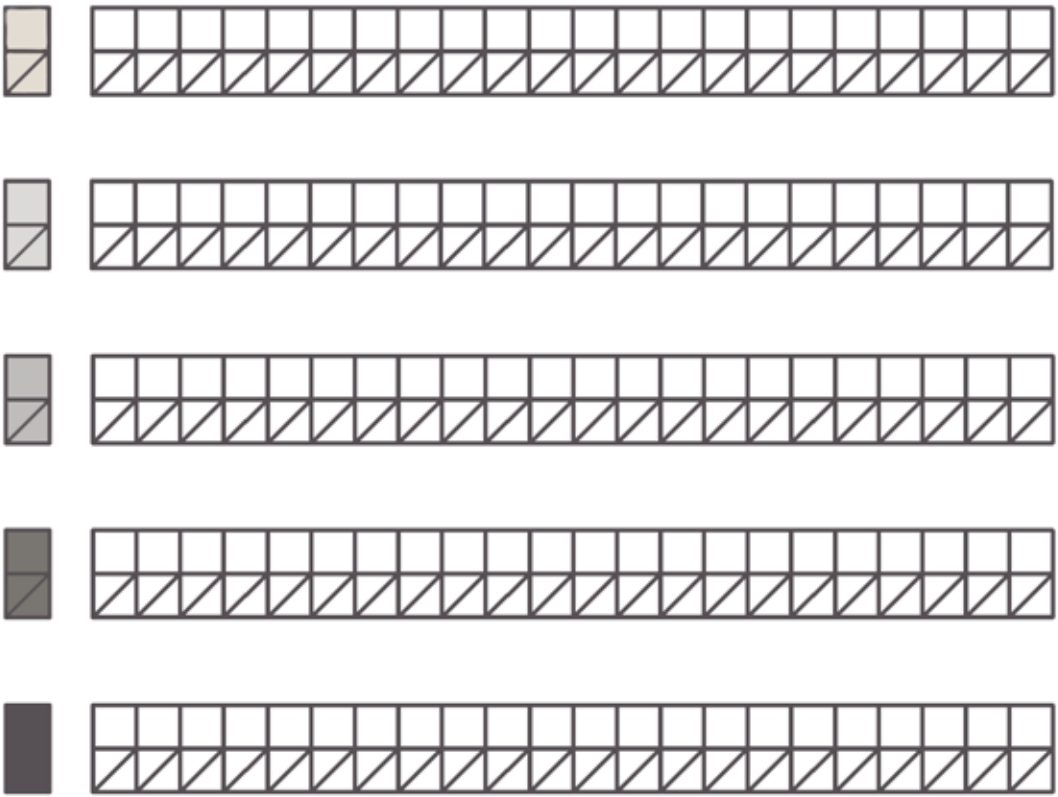

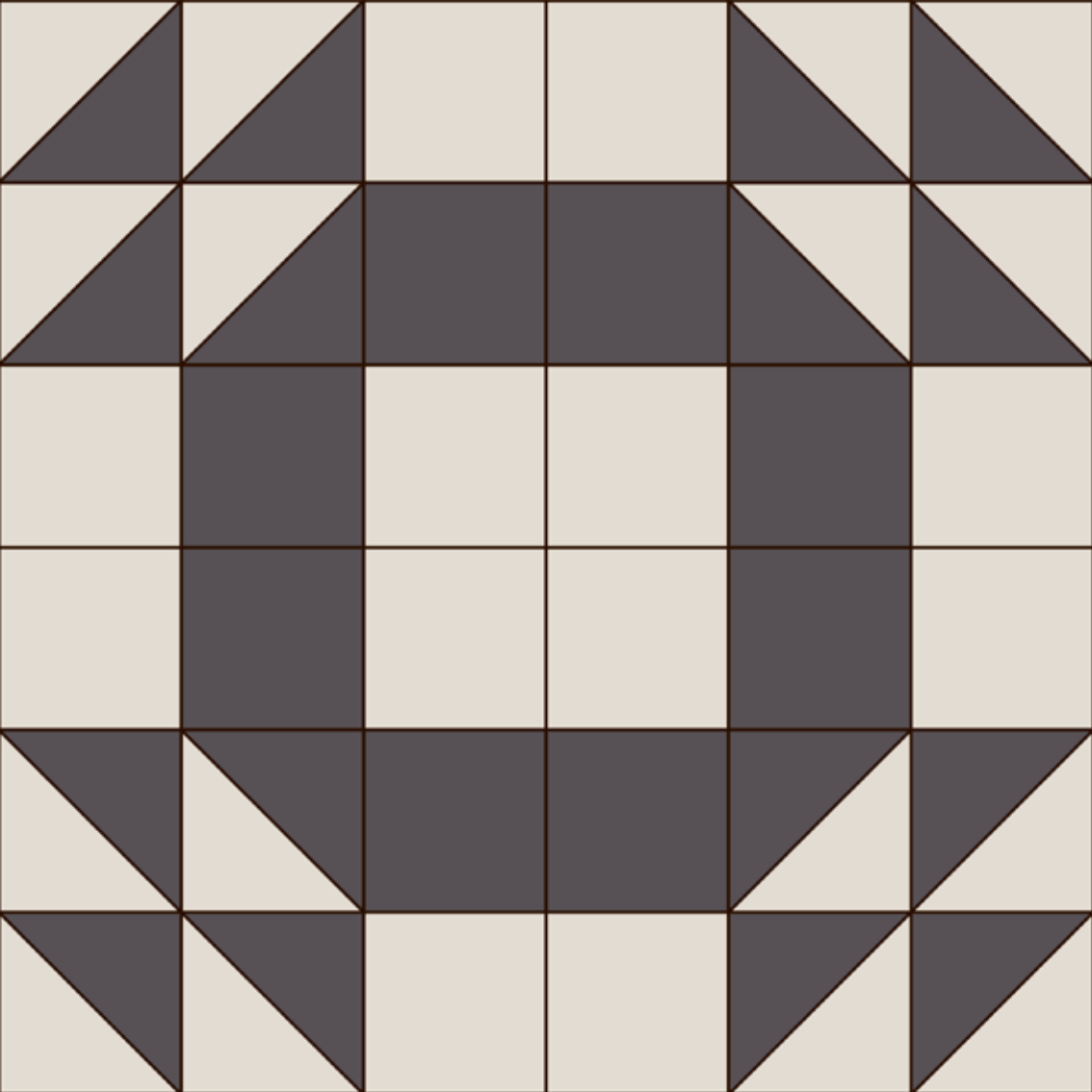

Crown of Thorns / Tornekrone

Udfyld skemaet herunder med antallet af fliser i de forskellige farver og størrelser - tæl til sidst sammen, hvor mange fliser I har markeret. Hvor mange hele fliser består mønstret af? (2 halve giver en hel flise)

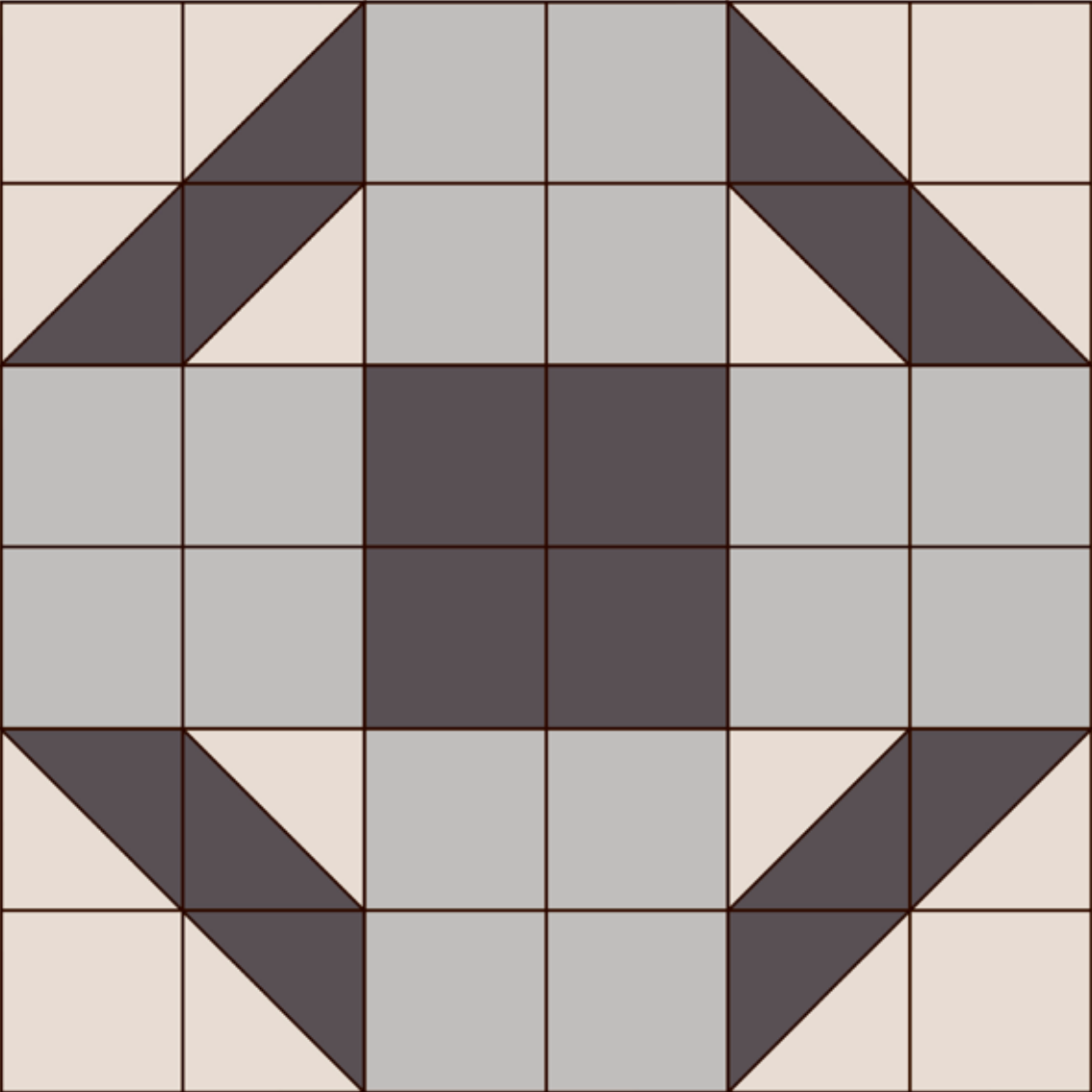

Crown of Thorns / Tornekrone

· Find mønstret på muren.

· Hvad består mønstret af:

- Hvor mange hele fliser er der i mønstret
(husk at to halve fliser giver en hel flise):

_____

- Hvor mange hele/halve fliser:

_____halve og _____hele

- Hvor mange forskellige farver fliser:

_____

Beskriv mønstret for hinanden. I kan f.eks. komme ind på:

1. forskydninger
2. symmetri
3. spejlinger
4. drejninger

Walls of Jericho / Jerikos mure

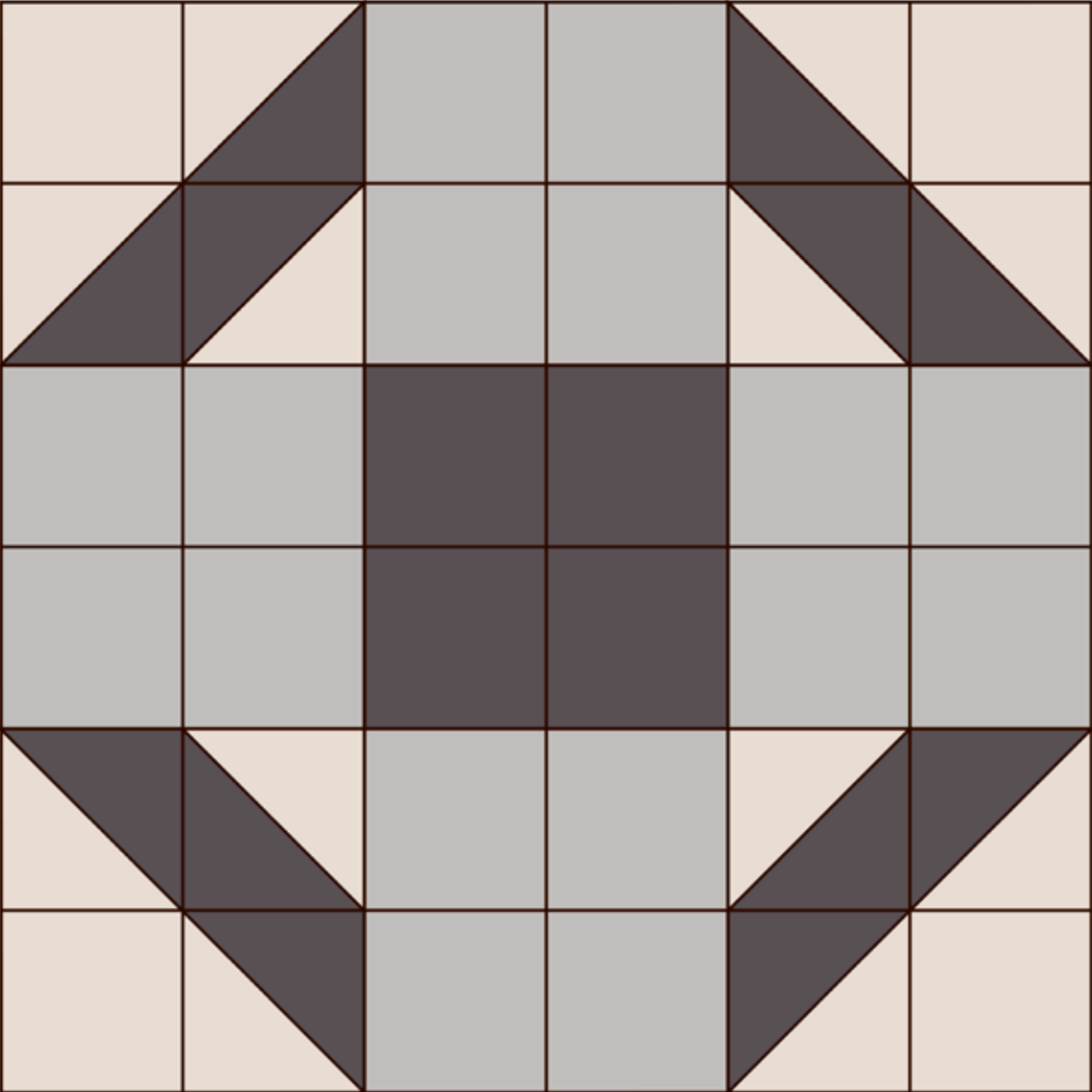

· Find mønstret på muren.

· Hvad består mønstret af:

- Hvor mange hele fliser er der i mønstret
(husk at to halve fliser giver en hel flise):

_____

- Hvor mange hele/halve fliser:

_____halve og _____hele

- Hvor mange forskellige farver fliser:

_____

Beskriv mønstret for hinanden. I kan f.eks. komme ind på:

1. forskydninger
2. symmetri
3. spejlinger
4. drejninger

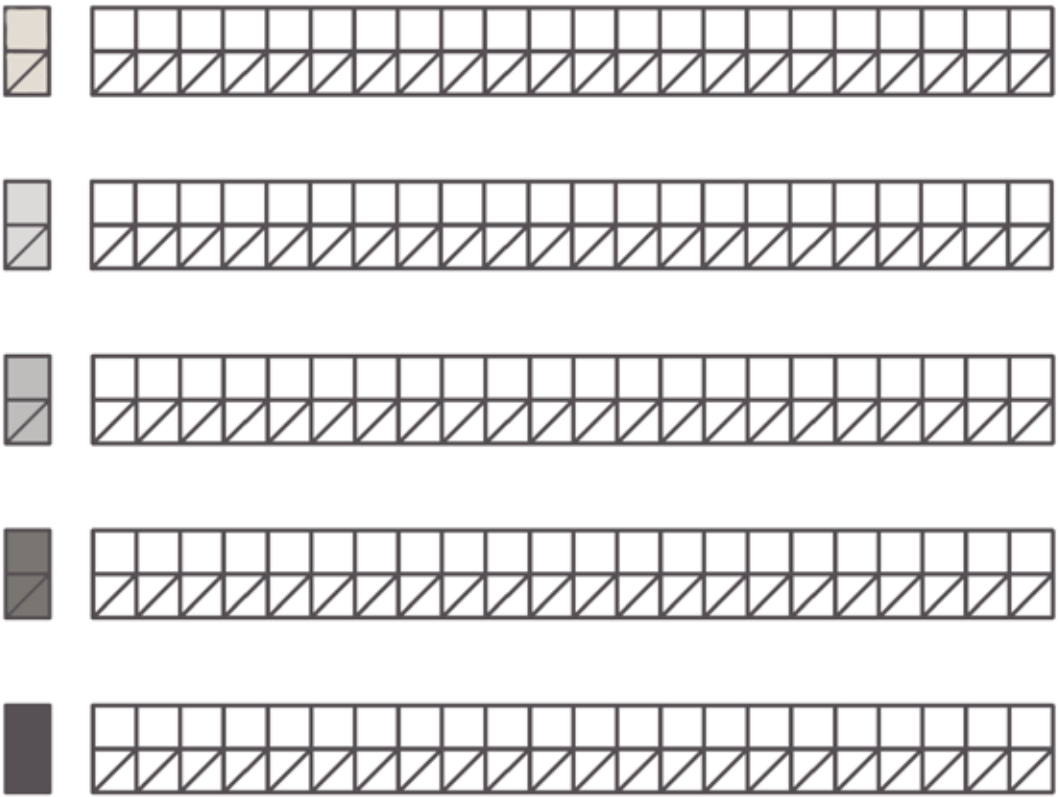

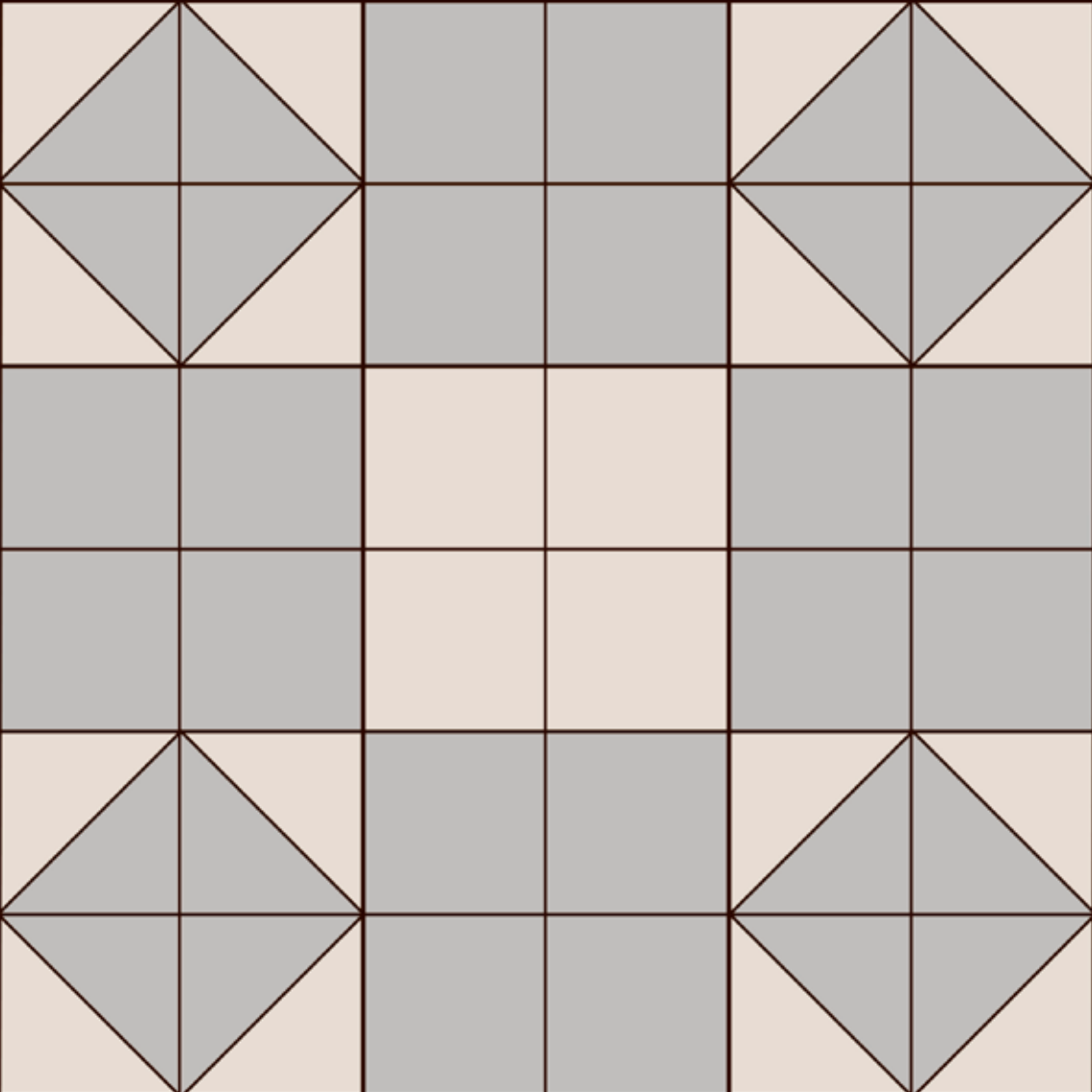

Walls of Jericho / Jerikos mure

Udfyld skemaet herunder med antallet af fliser i de forskellige farver og størrelser - tæl til sidst sammen, hvor mange fliser I har markeret. Hvor mange hele fliser består mønstret af? (2 halve giver en hel flise)

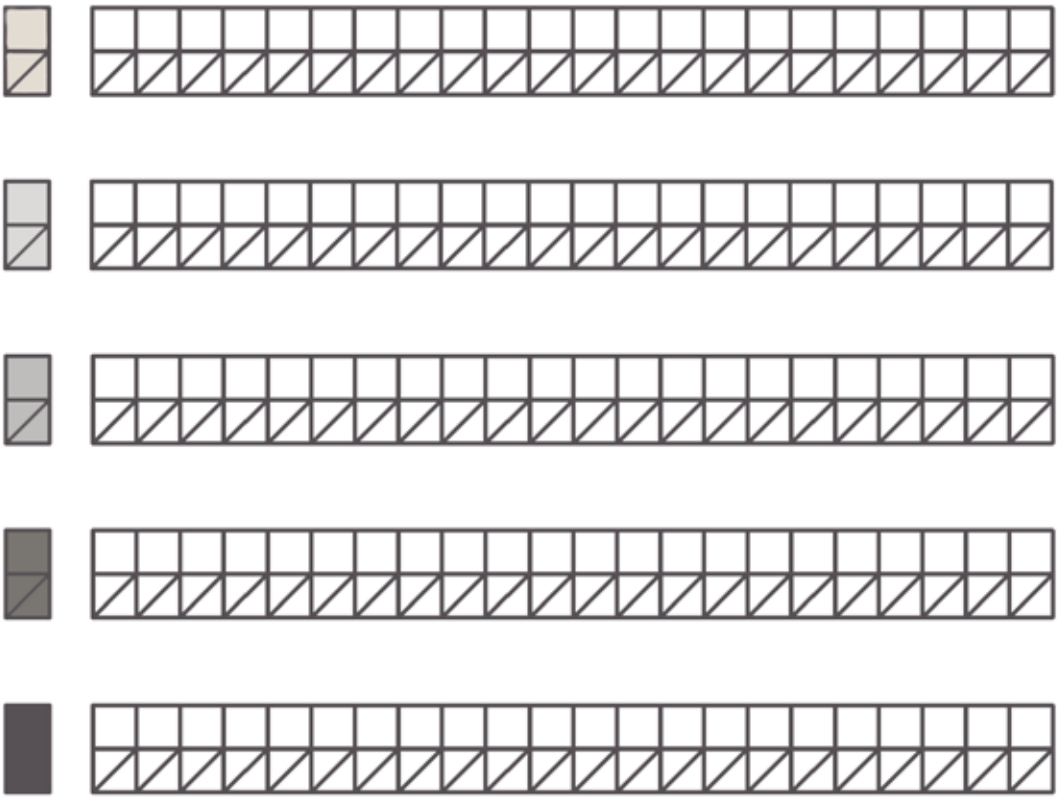

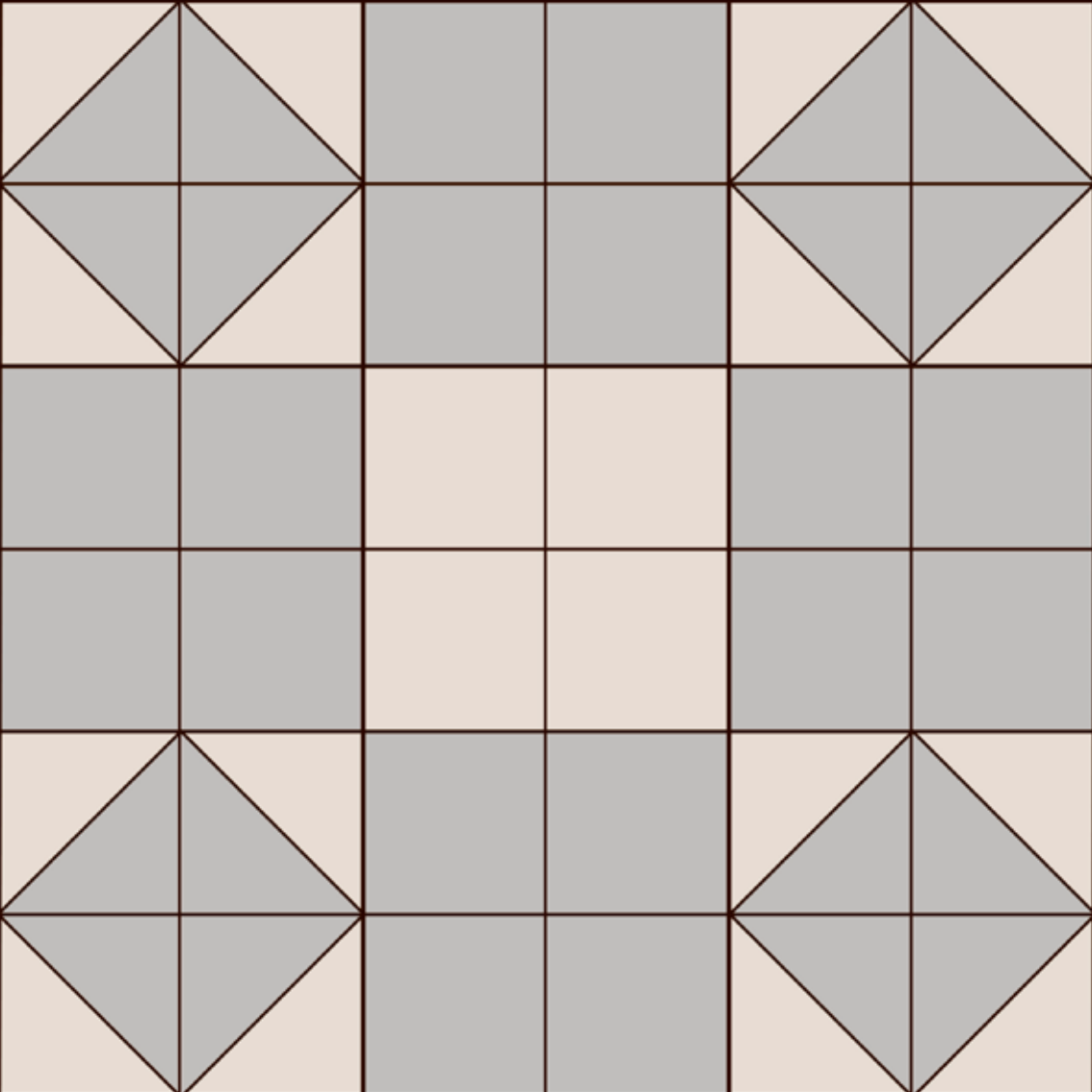

Garden of Eden / Paradisets Have

Udfyld skemaet herunder med antallet af fliser i de forskellige farver og størrelser - tæl til sidst sammen, hvor mange fliser I har markeret. Hvor mange hele fliser består mønstret af? (2 halve giver en hel flise)

Garden of Eden / Paradisets have

· Find mønstret på muren.

· Hvad består mønstret af:

- Hvor mange hele fliser er der i mønstret
(husk at to halve fliser giver en hel flise):

_____

- Hvor mange hele/halve fliser:

_____halve og _____hele

- Hvor mange forskellige farver fliser:

_____

Beskriv mønstret for hinanden. I kan f.eks. komme ind på:

1. forskydninger
2. symmetri
3. spejlinger
4. drejninger